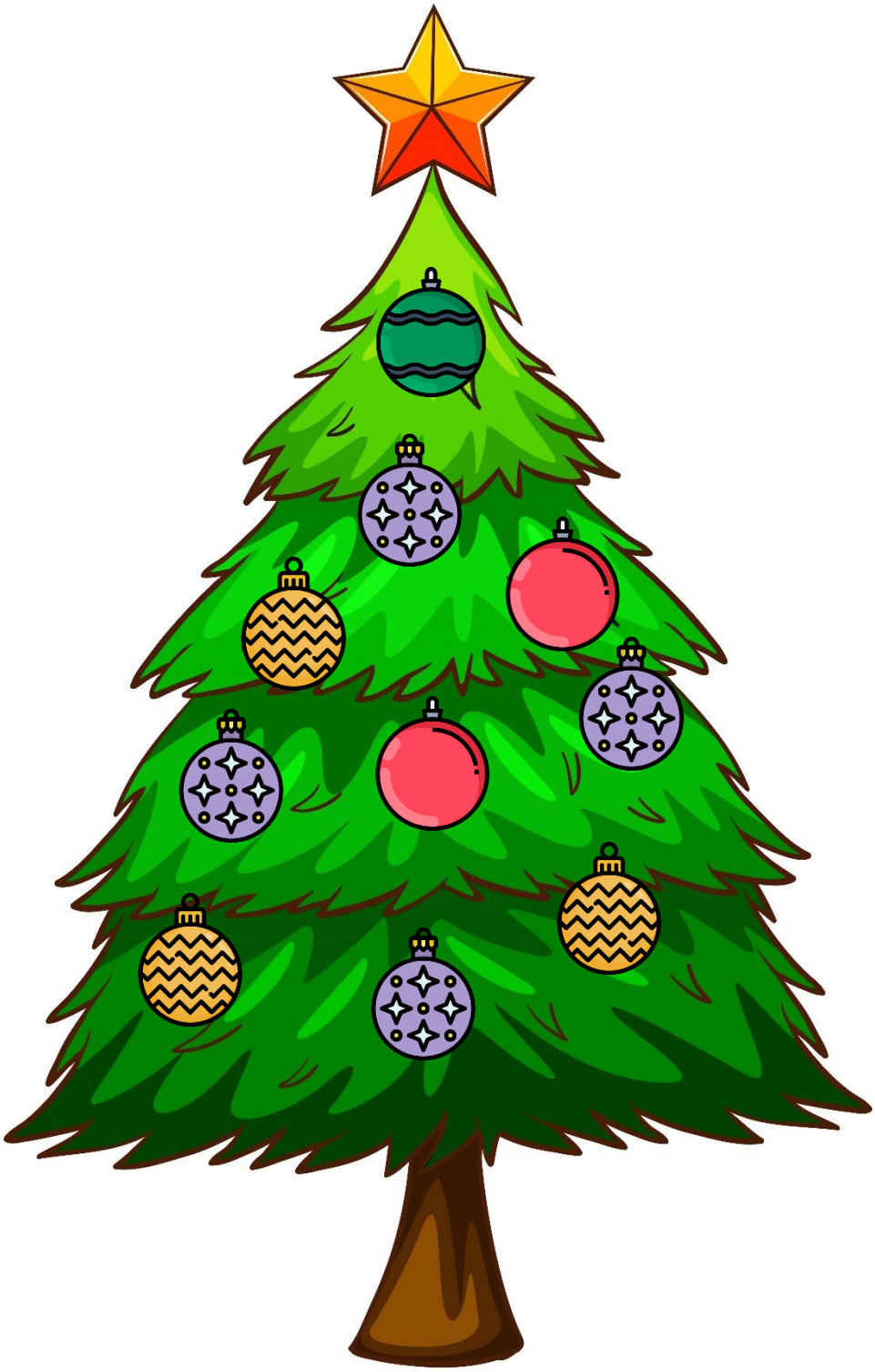

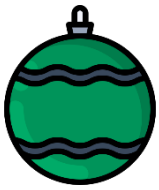

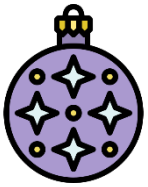

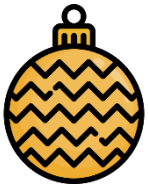

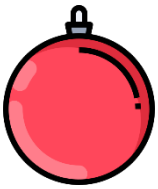

¿Cuántas bolas hay de cada color?

María Olivares para Aulapt

aulapt.org
Blog de recursos para la elaboración de A.C.I.S.

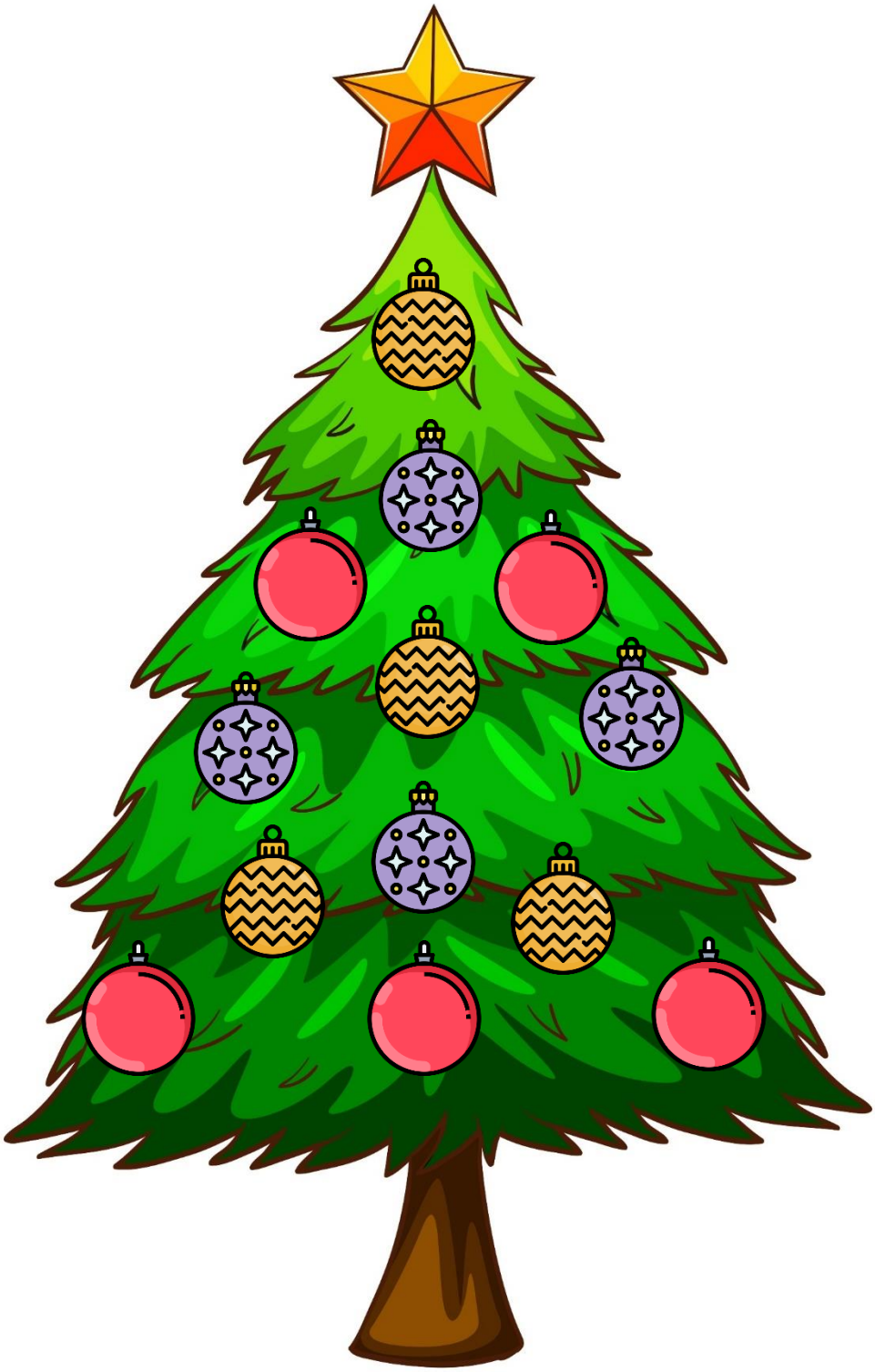

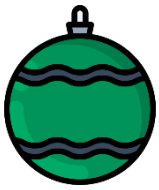

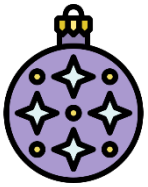

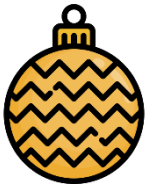

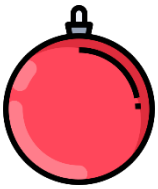

¿Cuántas bolas hay de cada color?

María Olivares para Aulapt

aulapt.org
Blog de recursos para la elaboración de A.C.I.S.

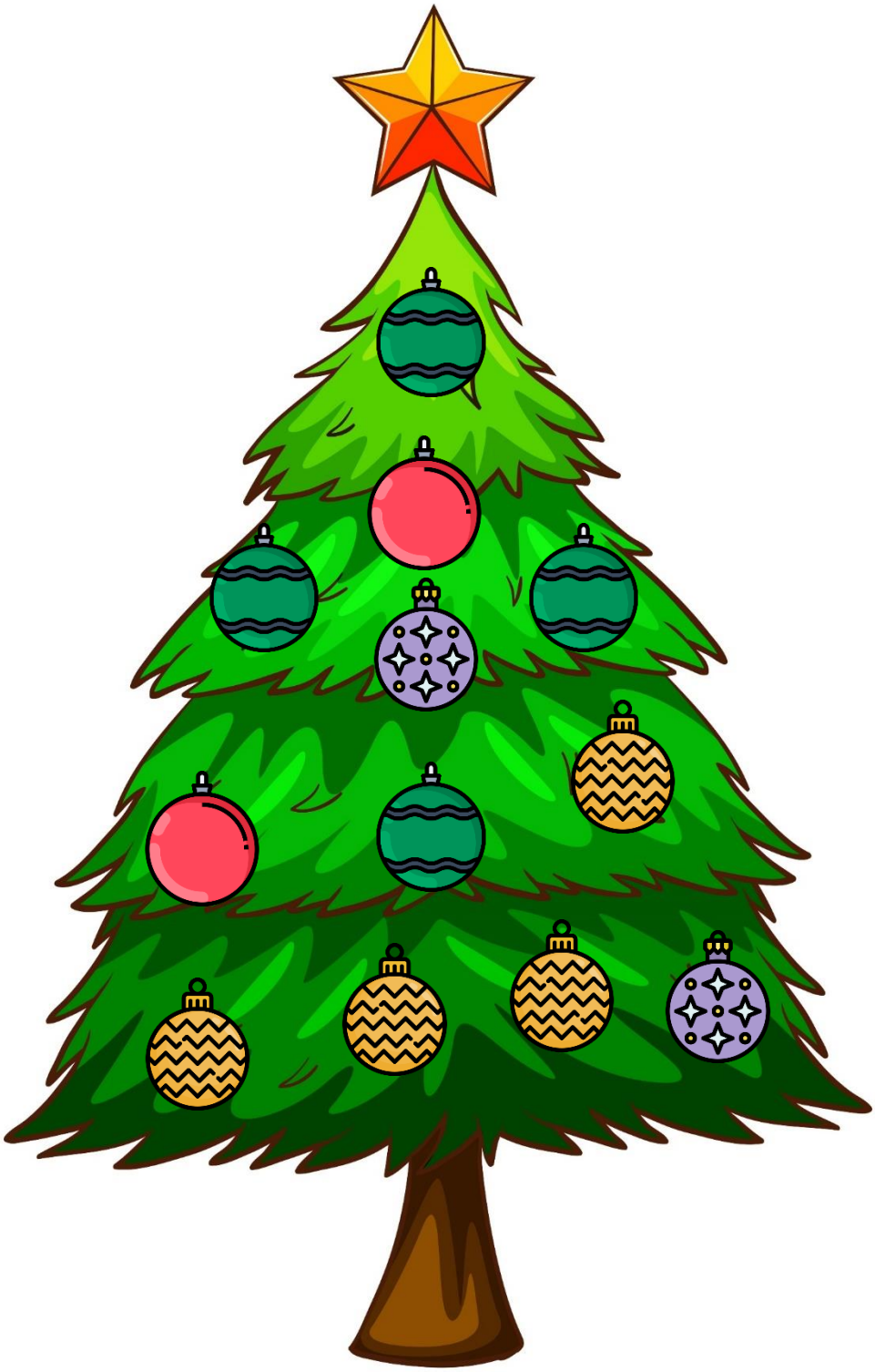

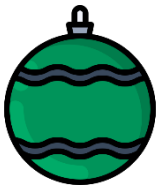

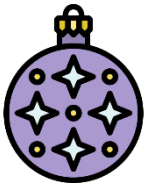

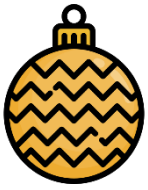

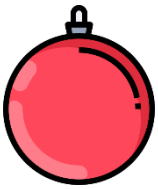

¿Cuántas bolas hay de cada color?

María Olivares para Aulapt

aulapt.org
Blog de recursos para la elaboración de A.C.I.S.

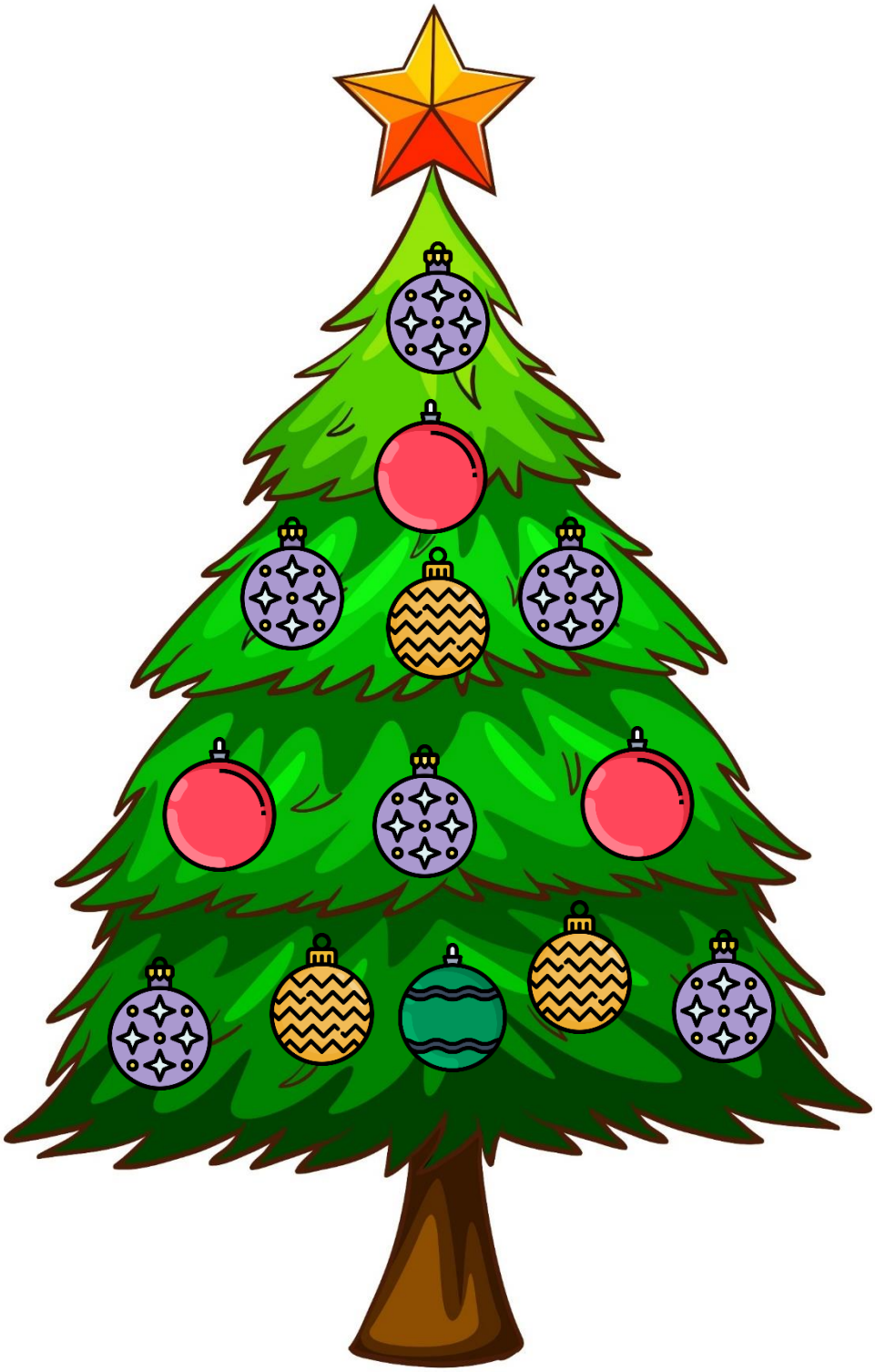

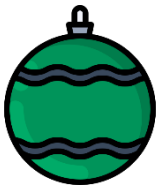

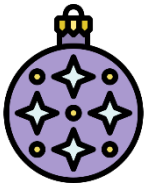

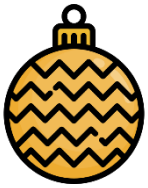

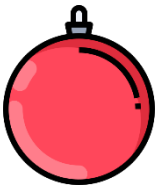

¿Cuántas bolas hay de cada color?

María Olivares para Aulapt

aulapt.org
Blog de recursos para la elaboración de A.C.I.S.