aulapt.org
Blog de recursos
para la elaboración de A.C.I.S

Nombre:

Fecha:

OLIMPIADA MATEMÁTICA

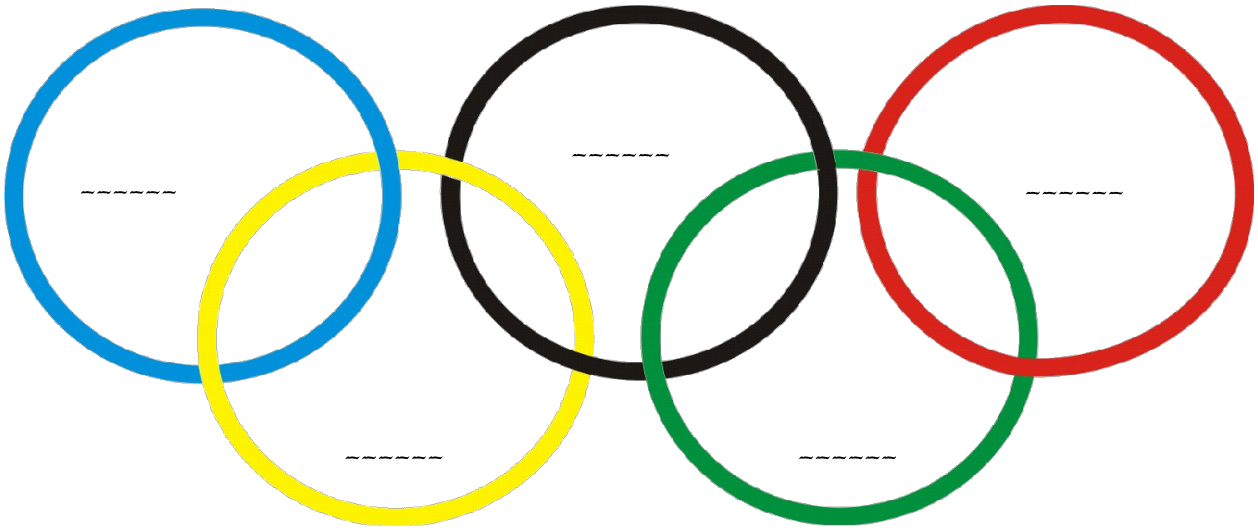

Colocar los números del 1 - 5 en las líneas de modo que no haya 2 números consecutivos en los círculos unidos.

aulapt.org
Blog de recursos
para la elaboración de A.C.I.S

Nombre:

Fecha:

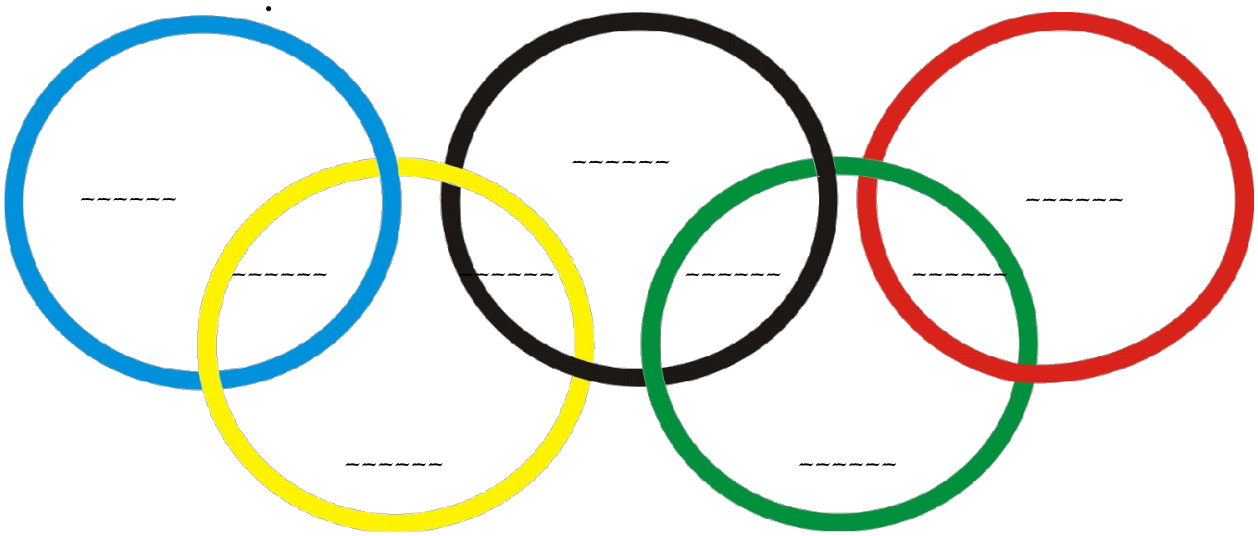

Colocar los números del **2 al 10** en las líneas de modo que la suma de cada cículo sea un número ímpar.

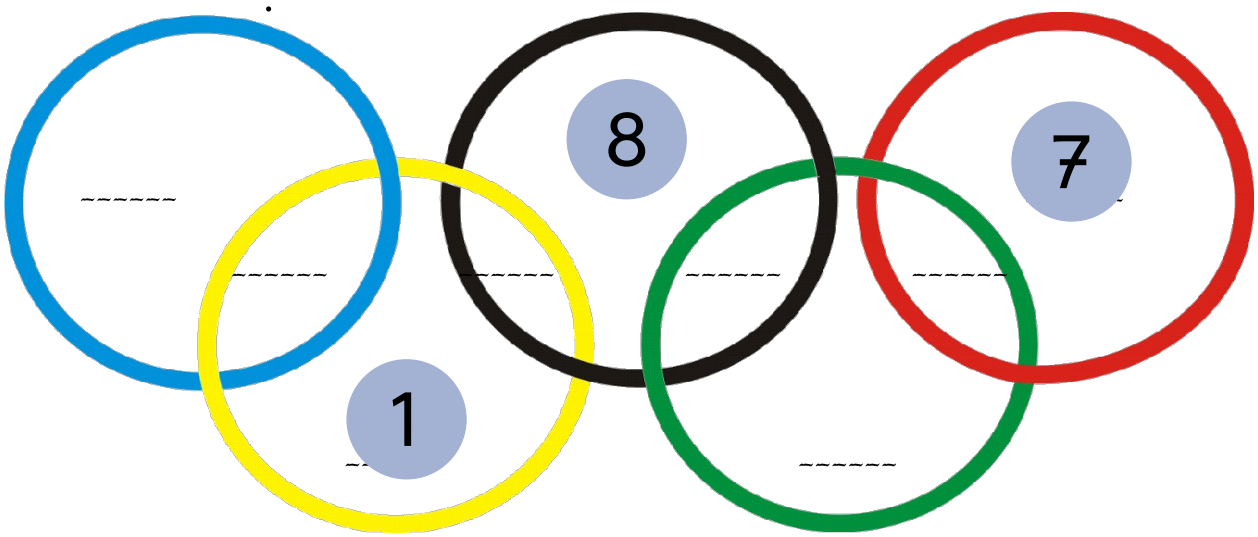

Colocar los números del **1 al 9** en las líneas de modo que la suma en cada cículo sea 13. Ya hay tres números añadidos.

aulapt.org
Blog de recursos
para la elaboración de A.C.I.S

Nombre:

Fecha:

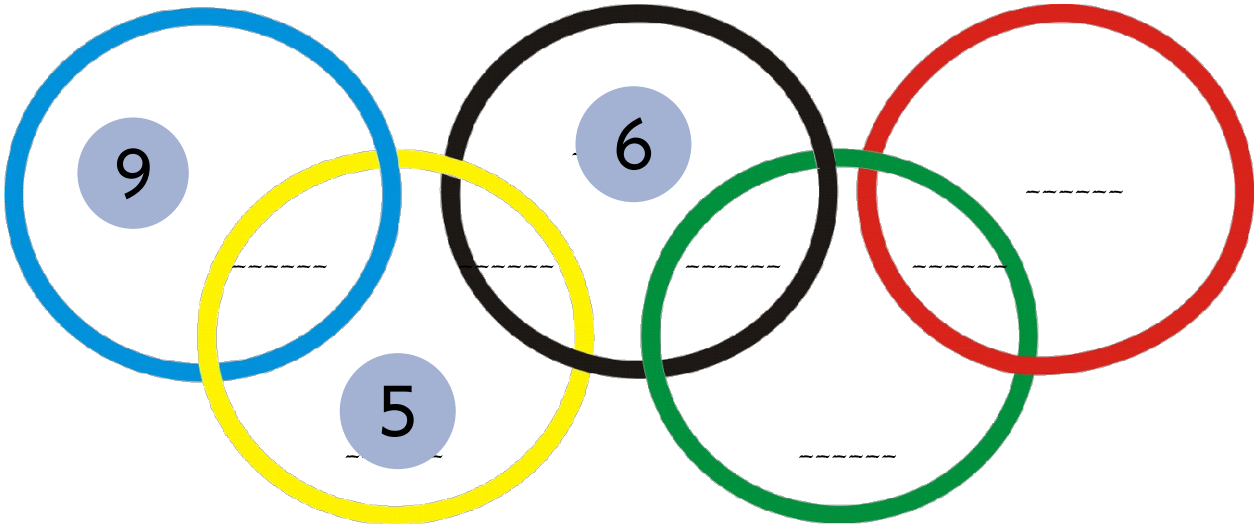

Colocar los números del 1 al 9 en las líneas de modo que la suma en cada cículo sea 11. Ya hay tres números añadidos.

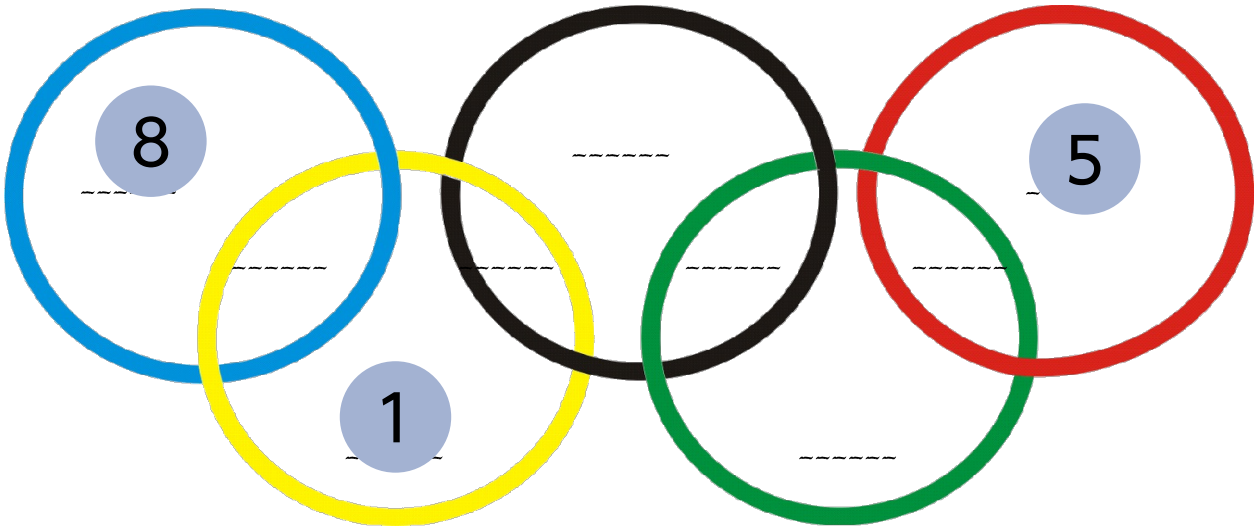

Colocar los números del 1 al 9 en las líneas de modo que la suma en cada cículo sea 14. Ya hay tres números añadidos

aulapt.org Blog de recursos para la elaboración de A.C.I.S	Nombre:	Fecha:

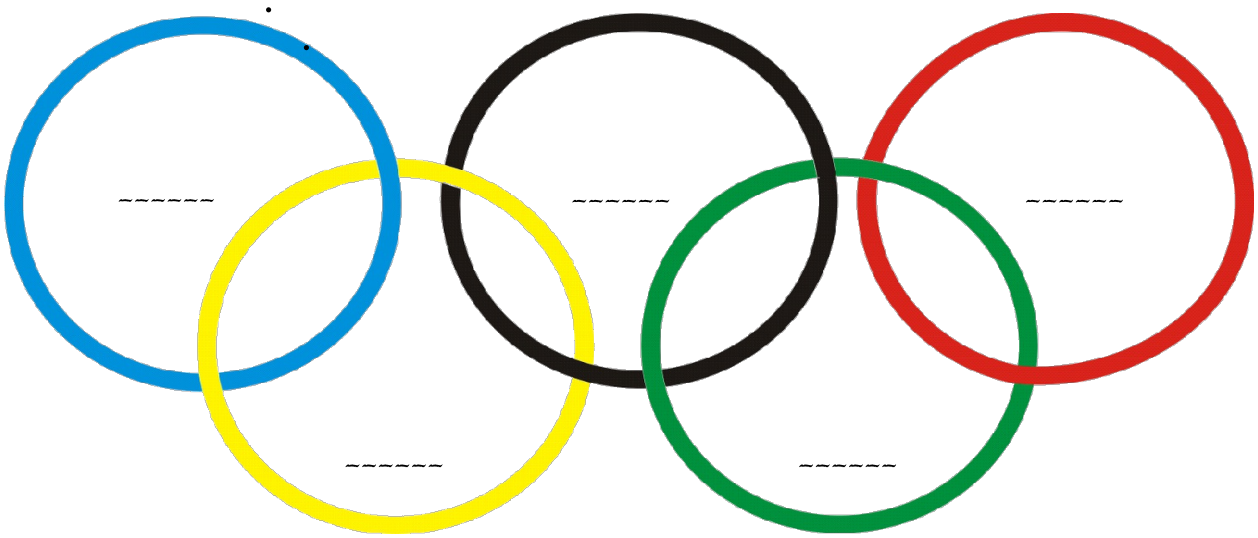

Colocar los números 3, 7, 8, 9 y 11, para que la suma de los tres círculos superiores sea igual a la de los dos inferiores.

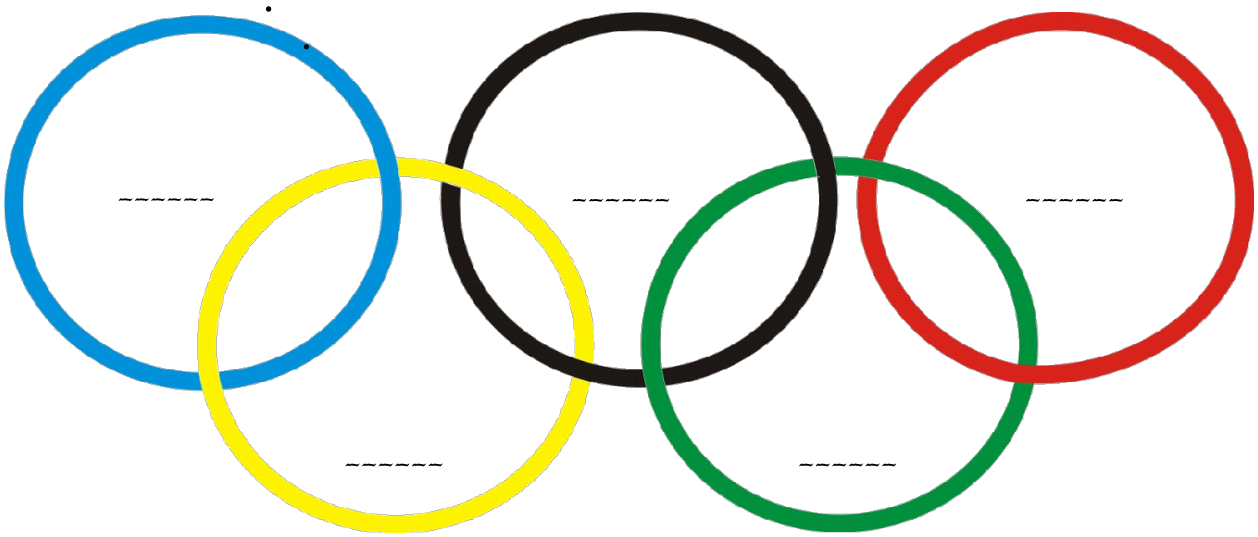

Colocar los números 7, 13, 14, 15, y 21, para que la suma de los tres círculos superiores sea igual a la de los dos inferiores.